ELS POLÍGONS

1.

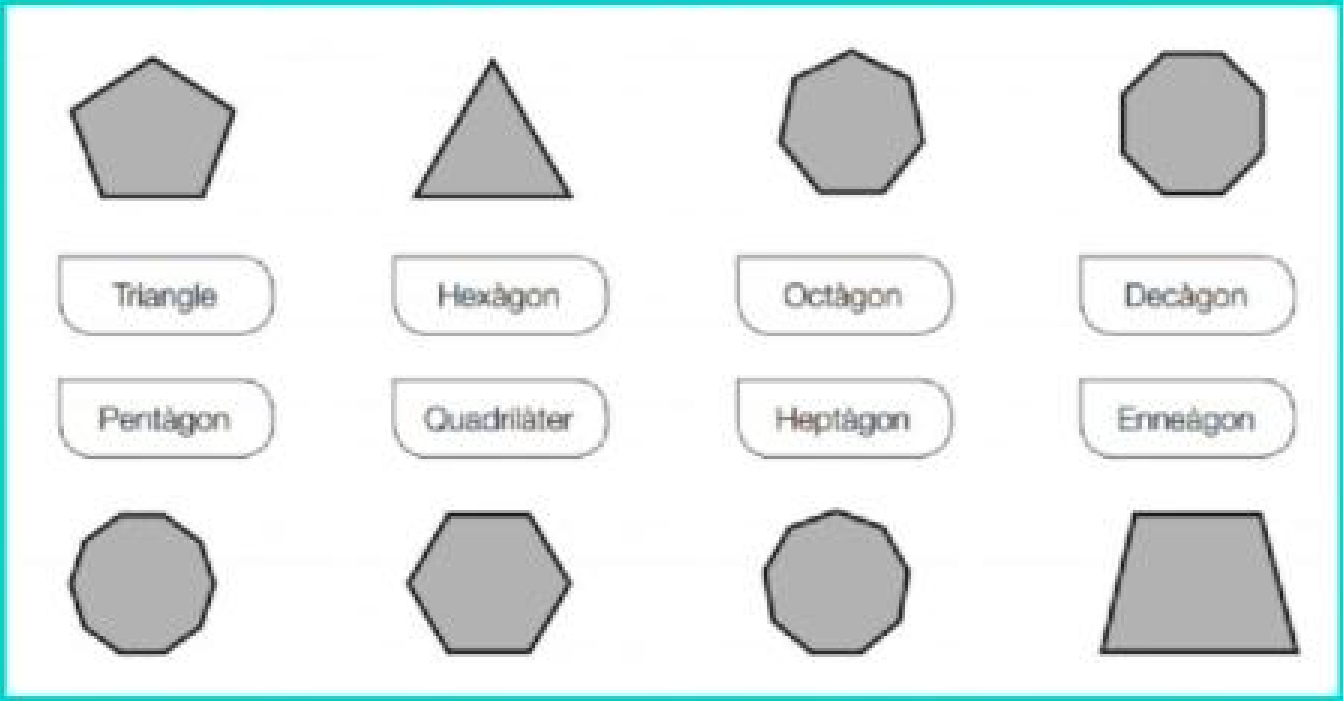

Relaciona cada nom amb el polígon corresponent:

2. Completa el següent quadre:

Polígon	Nom	Costats	Angles	Regular (Sí/No)

RECORDEU!

POLÍGON REGULAR

Té **TOTS** els **COSTATS** i **ANGLES IGUALS**.

Si no compleix aquesta norma és un

POLÍGON IRREGULAR

(Escriviu bé el nom dels polígons o us ho marcarà com error! La majoria porten accents. Podeu mirar l'exercici anterior per veure com s'escriuen)

LIVEWORKSHEETS