CIRCUMFERÈNCIA I CERCLE

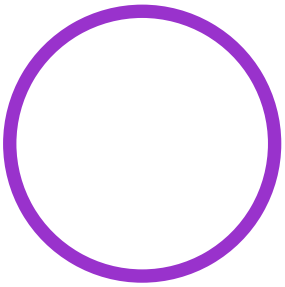

La circumferència apareix buida per dins. Se pot atrevesar.

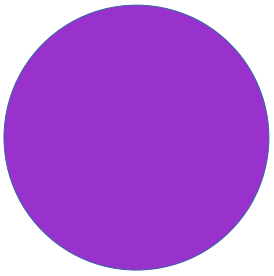

El cercle està ple, no se pot atravesar.

1.- Assenyala les circumferències.

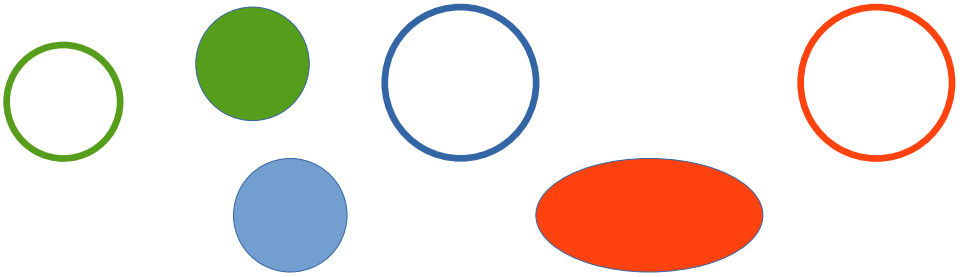

2.-

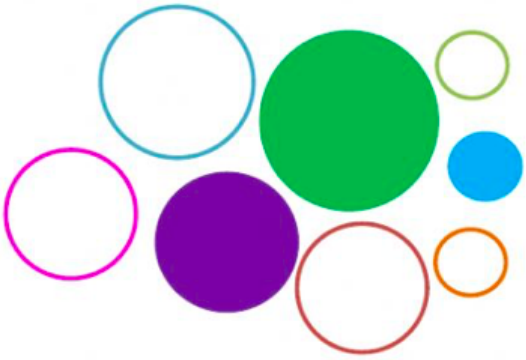

Digues quants cercles i quantes circumferències hi ha en cada cas.

Cercles : ☐

Circumferències : ☐

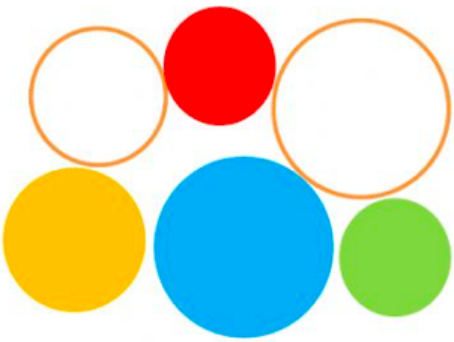

Cercles : ☐

Circumferències : ☐

3.-

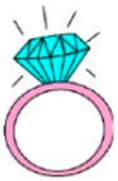

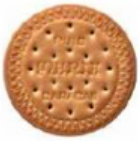

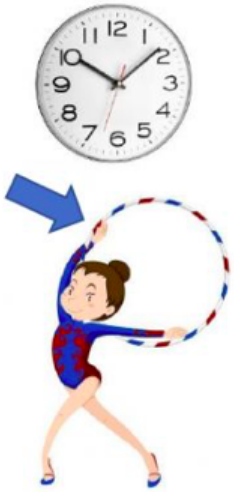

Uneix:

Cercle

Circumferència

4.-

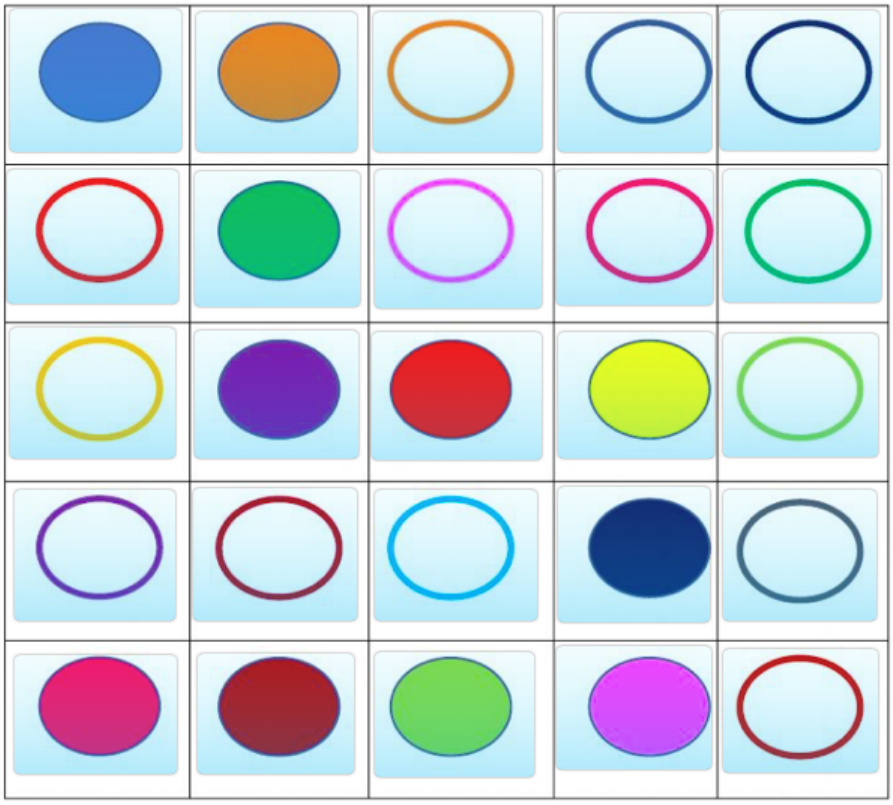

Assenyala el camí fet pels cercles.